1 Narysuj różnymi kolorami drogi turystów do osady. Każdy z nich musi iść inną drogą i przejść obok trzech pingwinów i jednej foki.

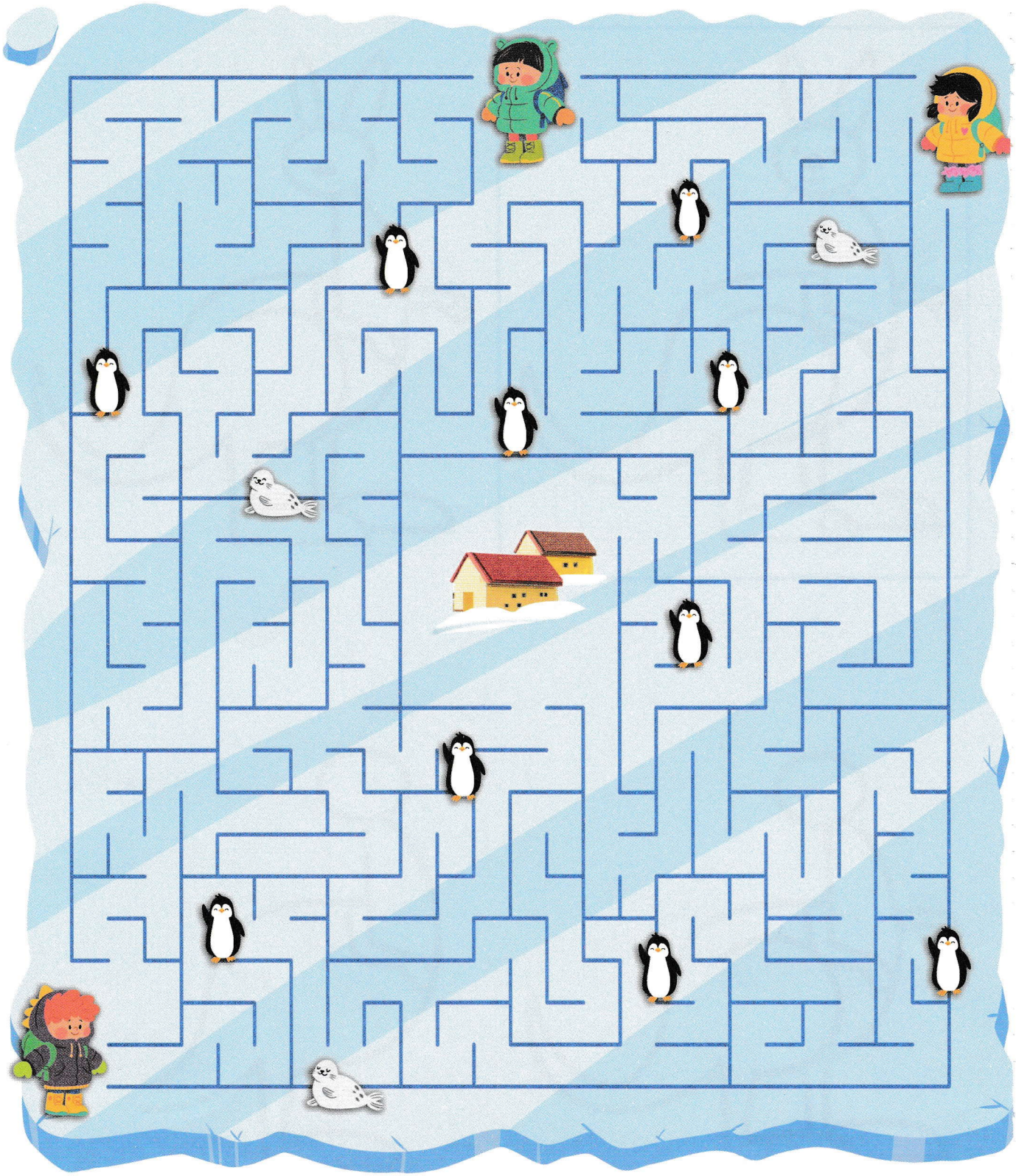

Ile ? ☐ Ile ? ☐ Ile i ? ☐